Continuité Coronavirus	Jeudi 5 mai	CE2
Géométrie : les polygones particuliers		

Rappel : le nom de chaque polygone est défini selon son nombre de côtés.

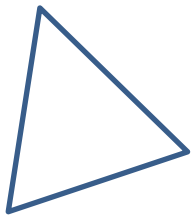	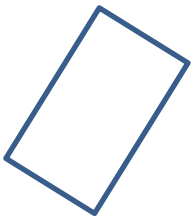	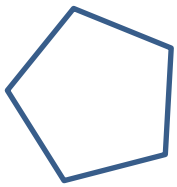	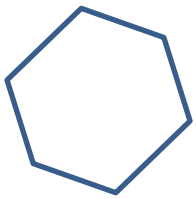	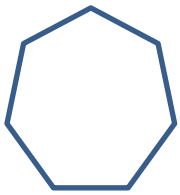	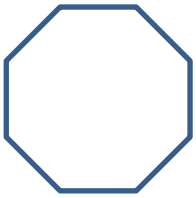
3 côtés	**4 côtés**	**5 côtés**	**6 côtés**	**7 côtés**	**8 côtés**
Triangle	**Quadrilatère**	**Pentagone**	**Hexagone**	**Heptagone**	**Octogone**

A toi de jouer !

<u>Exercice 1 :</u> Prépare ta règle et ton crayon de bois bien taillé… puis trace les polygones demandés.

Trace un quadrilatère :

Trace un pentagone :

Trace un octogone :

Exercice 2

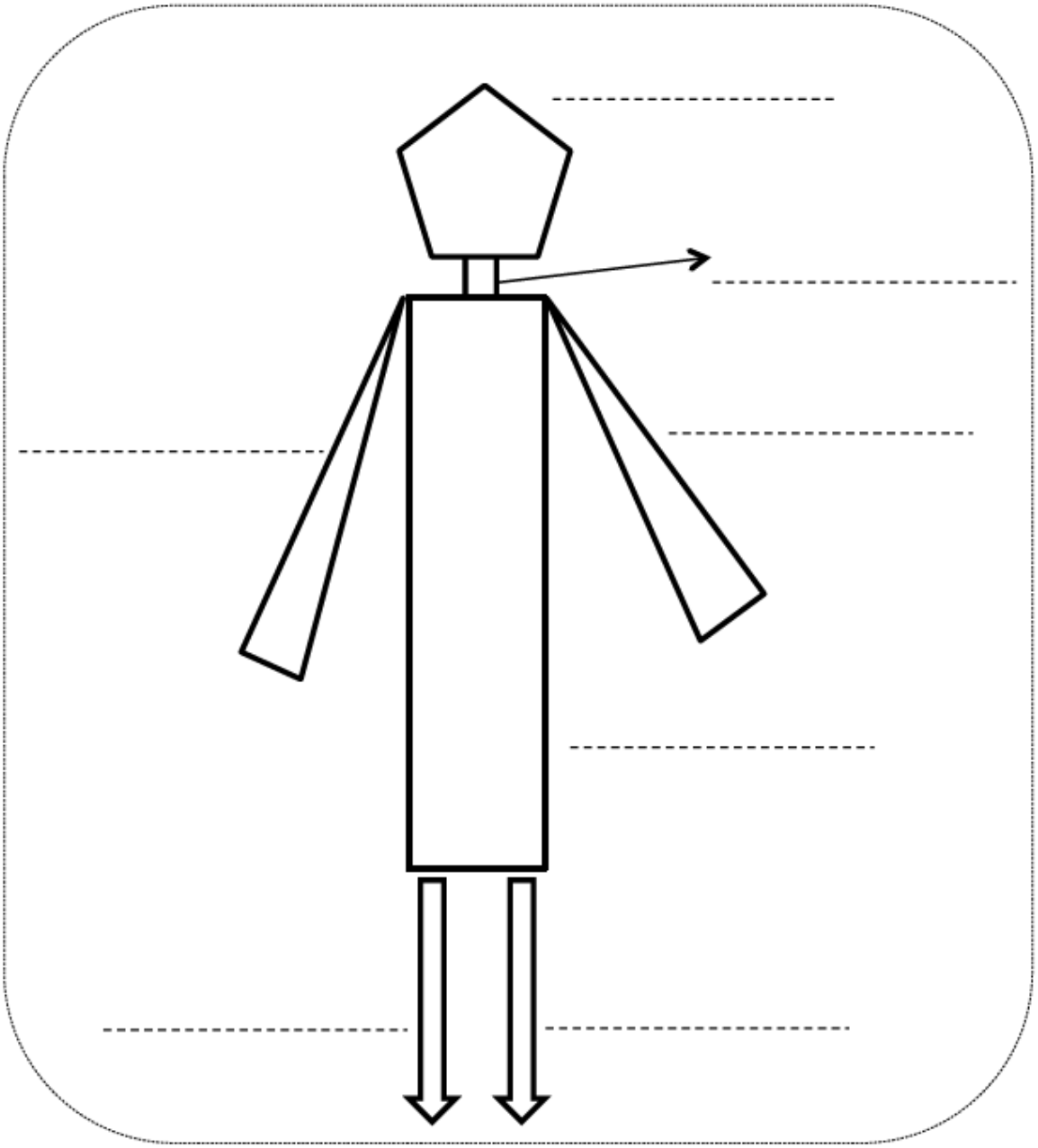

: Compte bien le nombre de côtés de chaque polygone et nomme-les.

Corrigé :

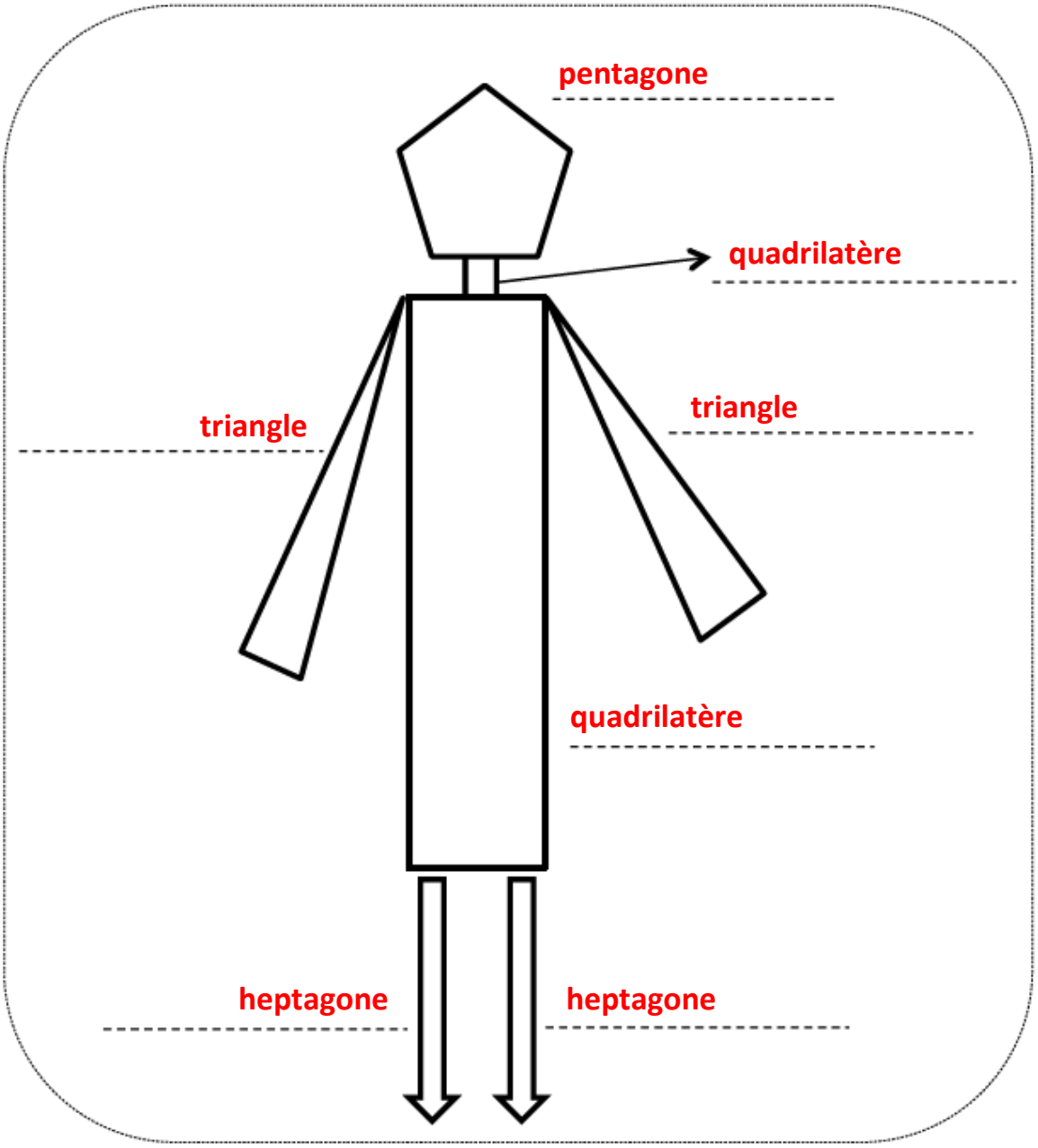
pentagone
quadrilatère
triangle
triangle
quadrilatère
heptagone
heptagone